Aufteilen

Daniela muss die folgenden Früchte immer gerecht aufteilen!
Kreise die Mengen ein!

1.

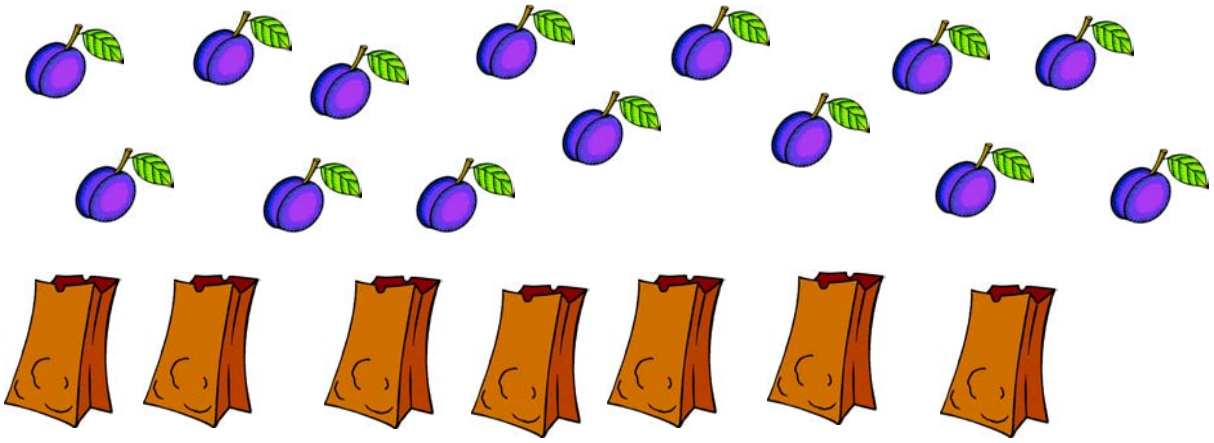

Daniela hat 14 Zwetschgen. Immer 2 Zwetschgen kommen in eine Tüte.

2.

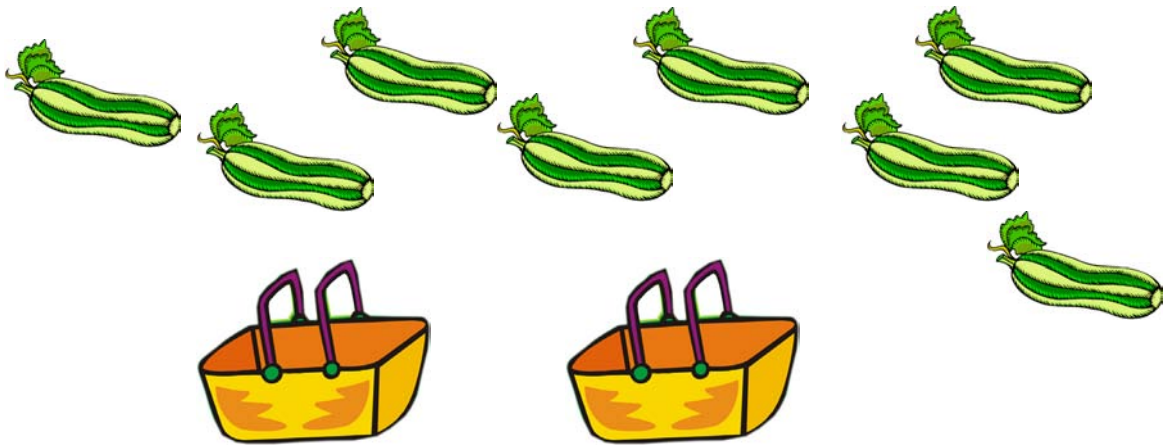

Daniela hat 8 Zuchini. Immer 4 kommen in einen Korb.

3.

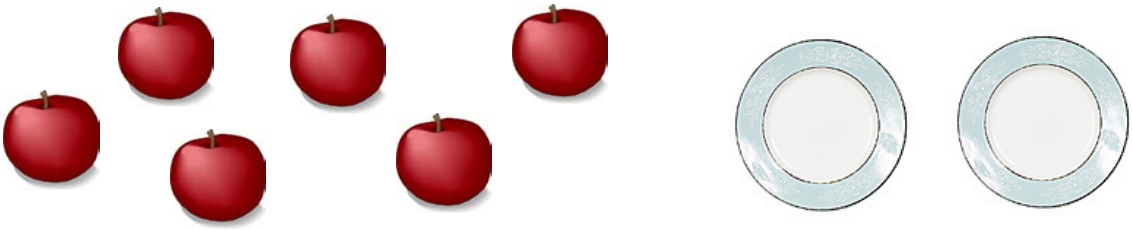

Daniela hat 6 Äpfel. Immer 3 kommen auf einen Teller.

JI © Aduis

4.

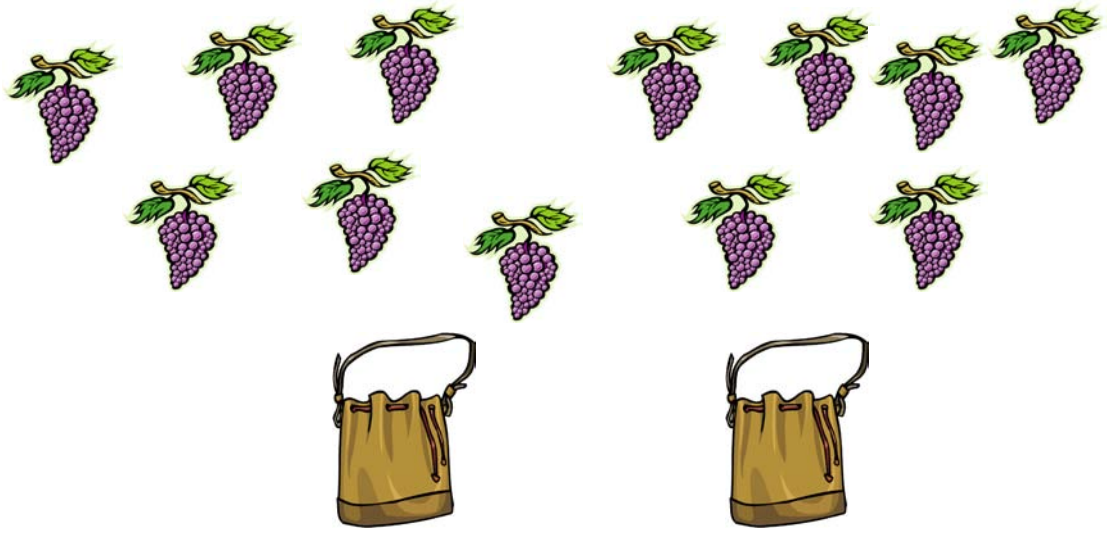

Daniela hat 12 Stangen Trauben. Immer 6 kommen in ein Säckchen.

5.

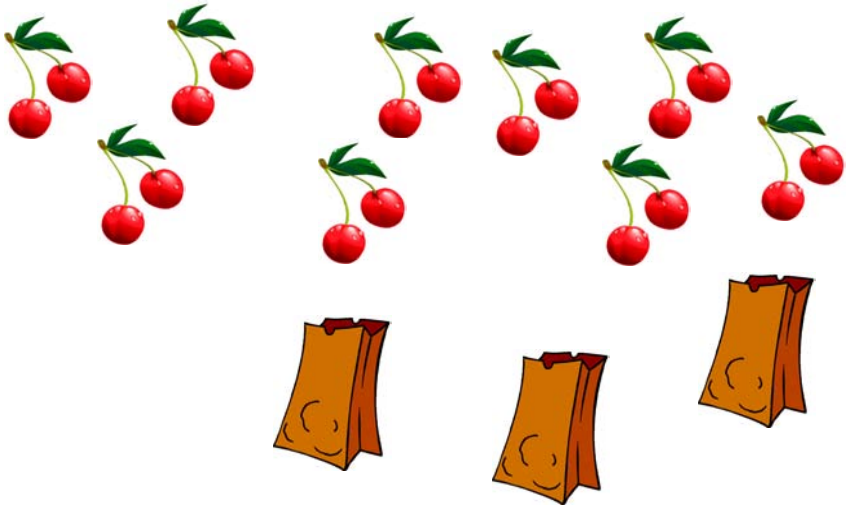

Daniela hat 9 Kirschen. Immer 3 kommen in eine Tüte.

6.

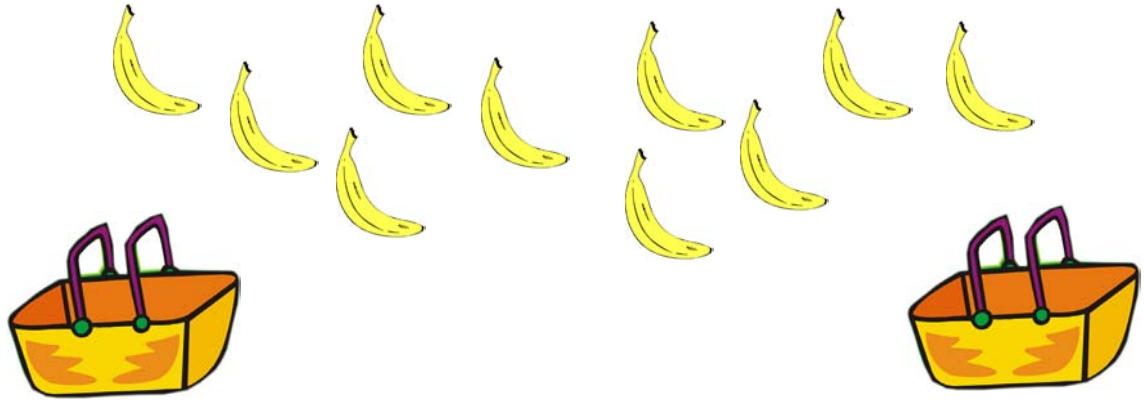

Daniela hat 10 Bananen. Immer 5 kommen in einen Korb.

JI © Aduis